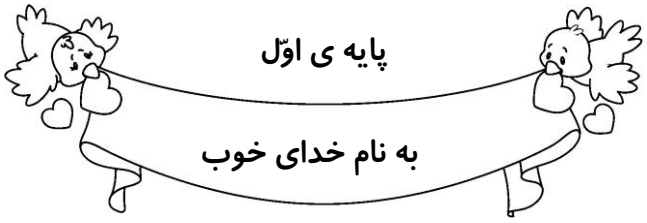

پایه ی اوّل

به نام خدای خوب

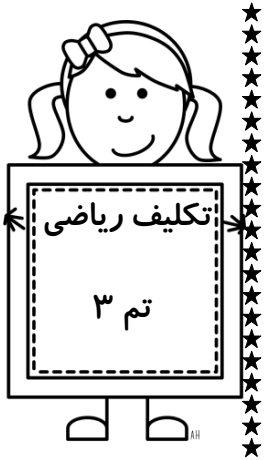

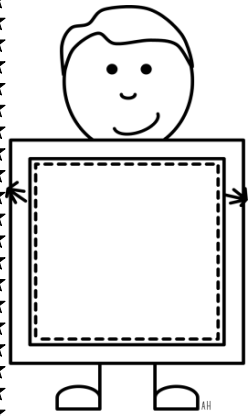

نام زیبای من: .....

تاریخ: .....

۱-

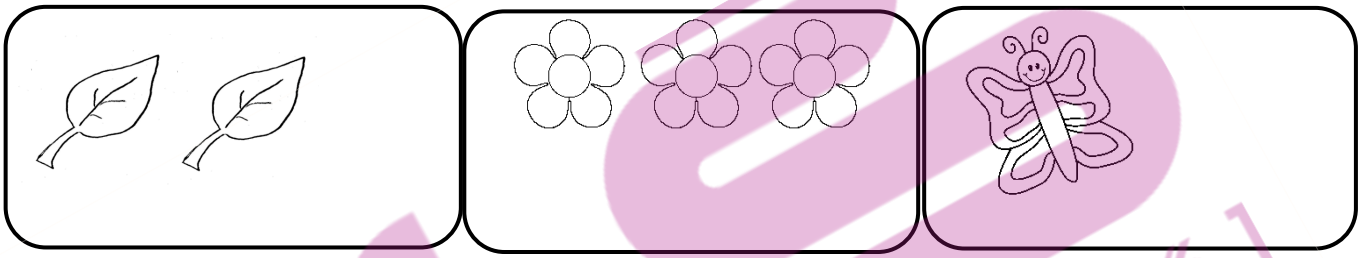

به هردسته دو شکل اضافه کن و بگو چند تا می شود.

۲-

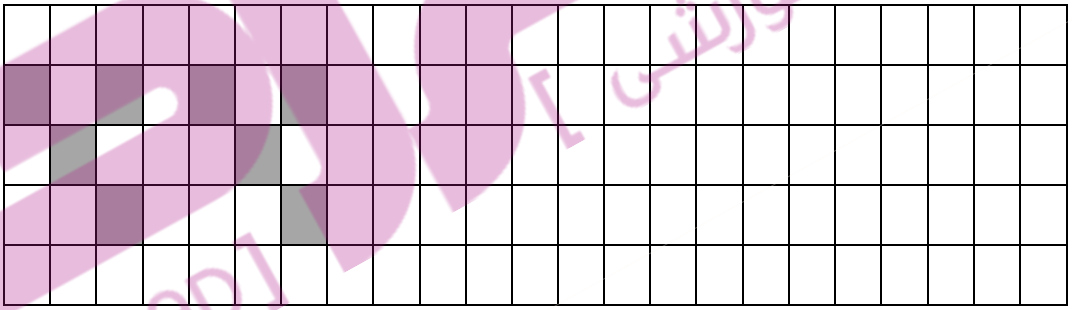

الگوی زیر را ادامه بده.

۳-

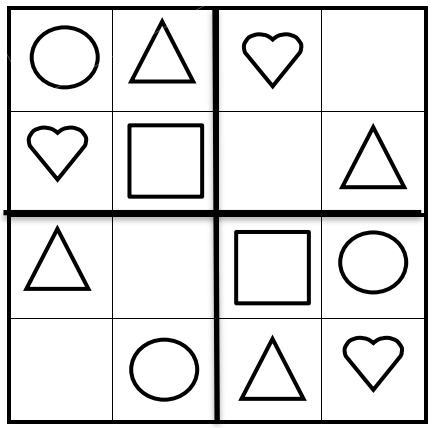

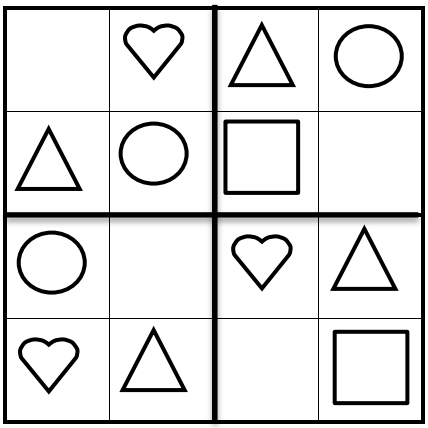

مربّع های شگفت انگیز را با شکل های مناسب کامل کن.

[گروه آموزشی گراد] [GRAD]

۴-

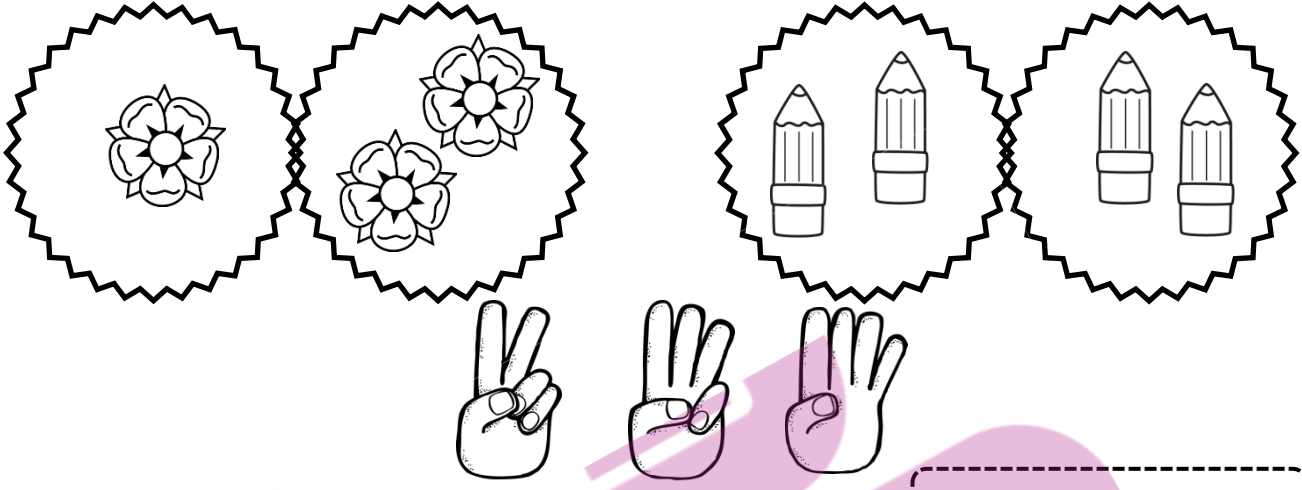

تعداد شکل های هردو دسته را به دست مربوط به آن وصل کن.

۵-

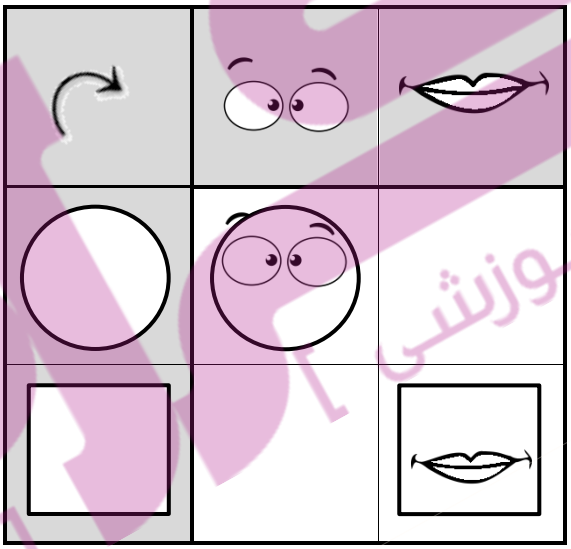

جدول زیرراکامل کن.

۶- اگربه شکل های زیردو تا اضافه شود، بگو چند تا می شود؟ (ازدایره هارنگ کن.)

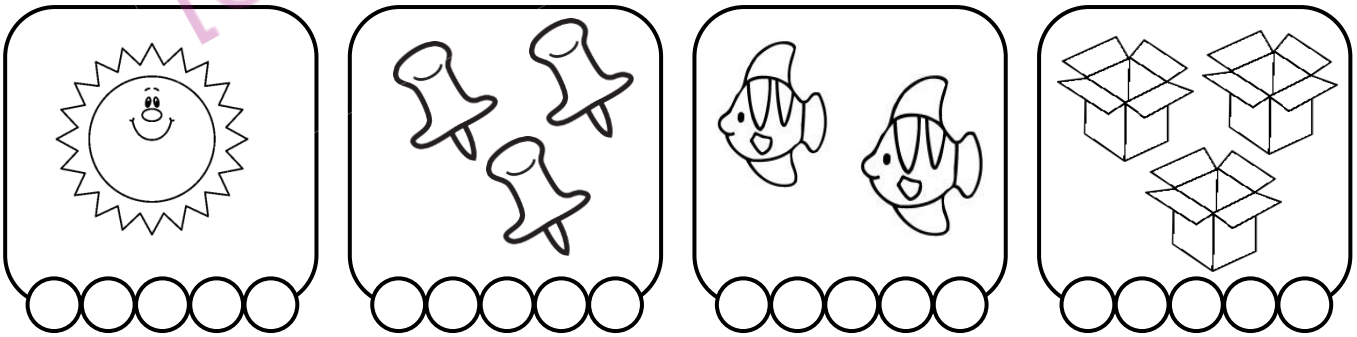

خود سنجی

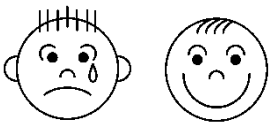

بازخورد آموزگار

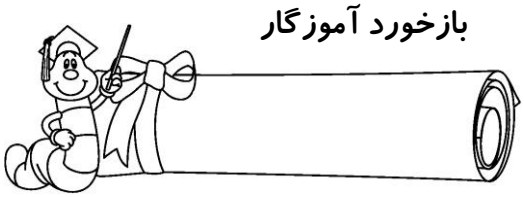

[Grad] [گروه آموزشی]